Compétence : être capable résoudre des problèmes impliquant des prix

Source : Rallye math Dieppe Ouest

C2_CP A la foire :

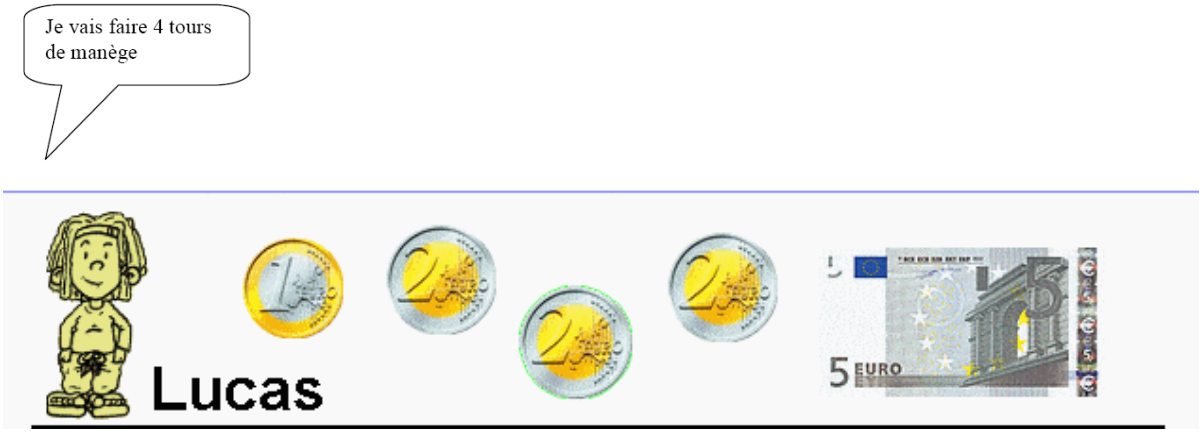

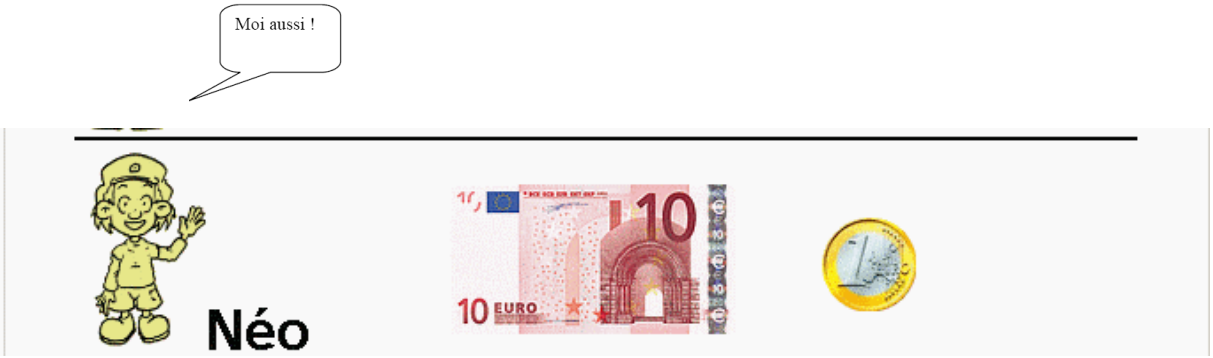

Lucas et Néo sont à la foire. Le tour de manège coûte 3€.

Lucas dit : « Je vais faire 4 tours de manège. »

Néo dit : « Moi aussi ! »

Qui dit vrai ?

Compétence : être capable de comparer des masses.

Source : Rallye math Dieppe Ouest

C2 _CE1

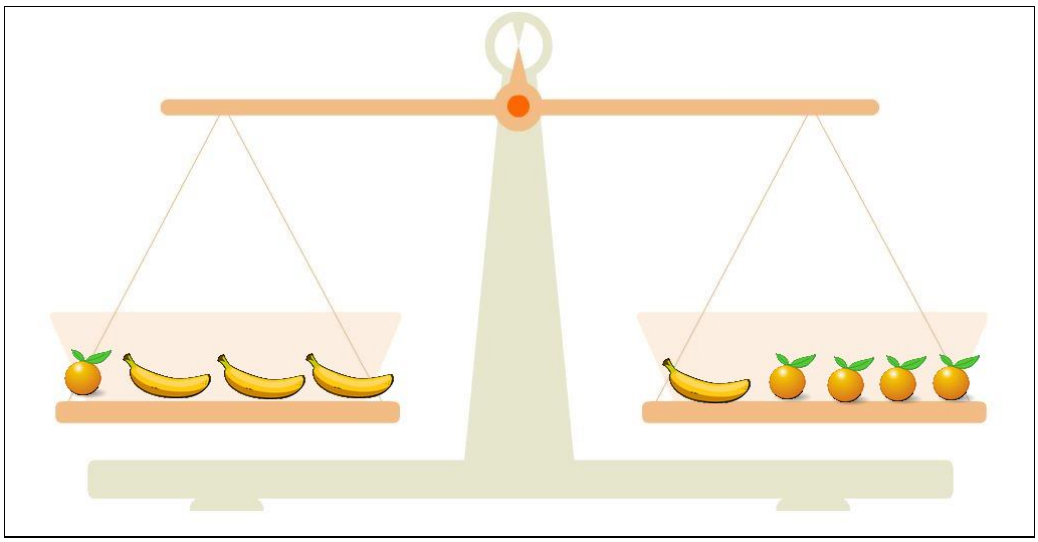

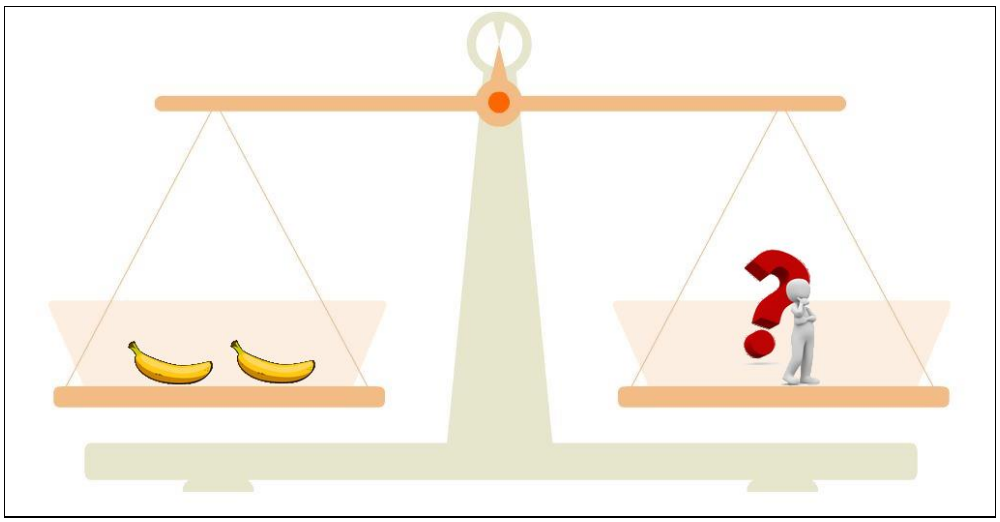

Que doit-on poser sur le plateau vide de la seconde balance pour garder l'équilibre ?

Compétence : être capable de comparer des masses.

C2_CE2

Source : Rallye math Dieppe Ouest

Louis possède ces dix objets.

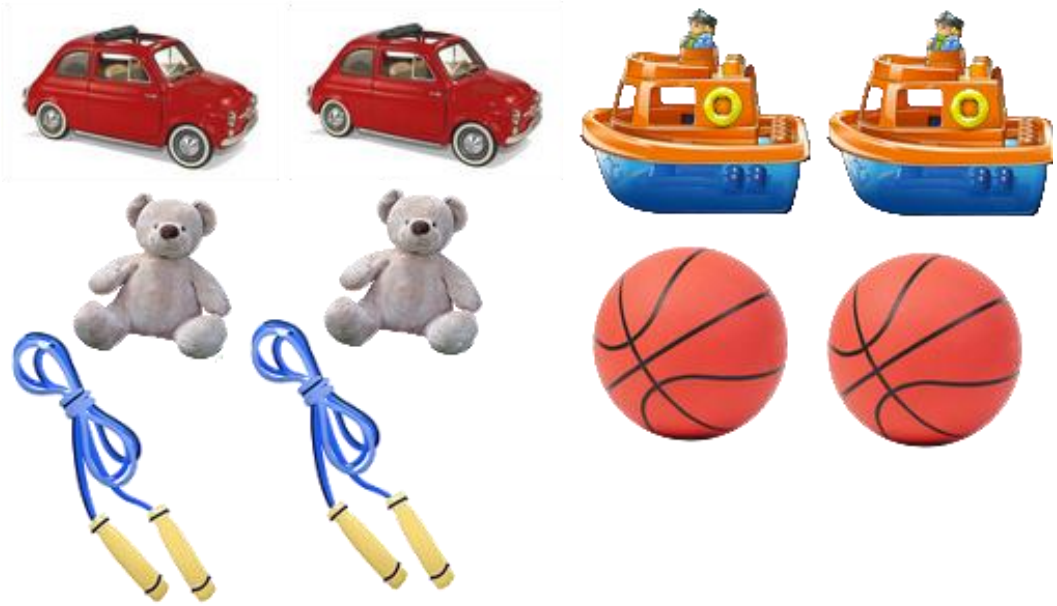

Il s'amuse à comparer les poids de ses jouets :

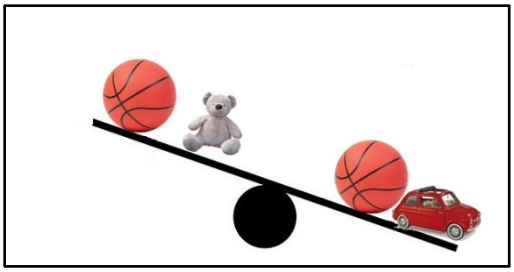

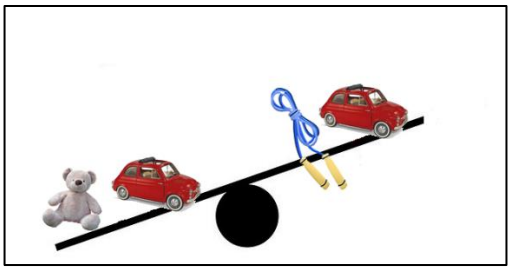

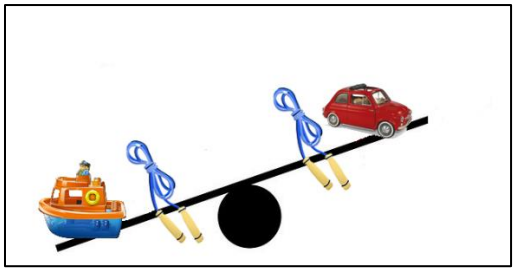

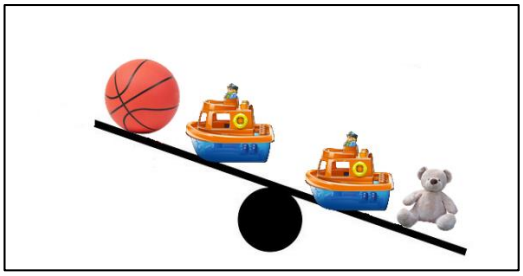

Il décide ensuite de donner les 4 jouets les plus lours à Anne et les 4 jouets les plus légers à Antoine.

Quels sont les deux jouets qu'il va garder ?